Павлов Павел
10 „Д"

Региональная олимпиады по черчению
2017/2018 учебный год
10-11 класс

1.

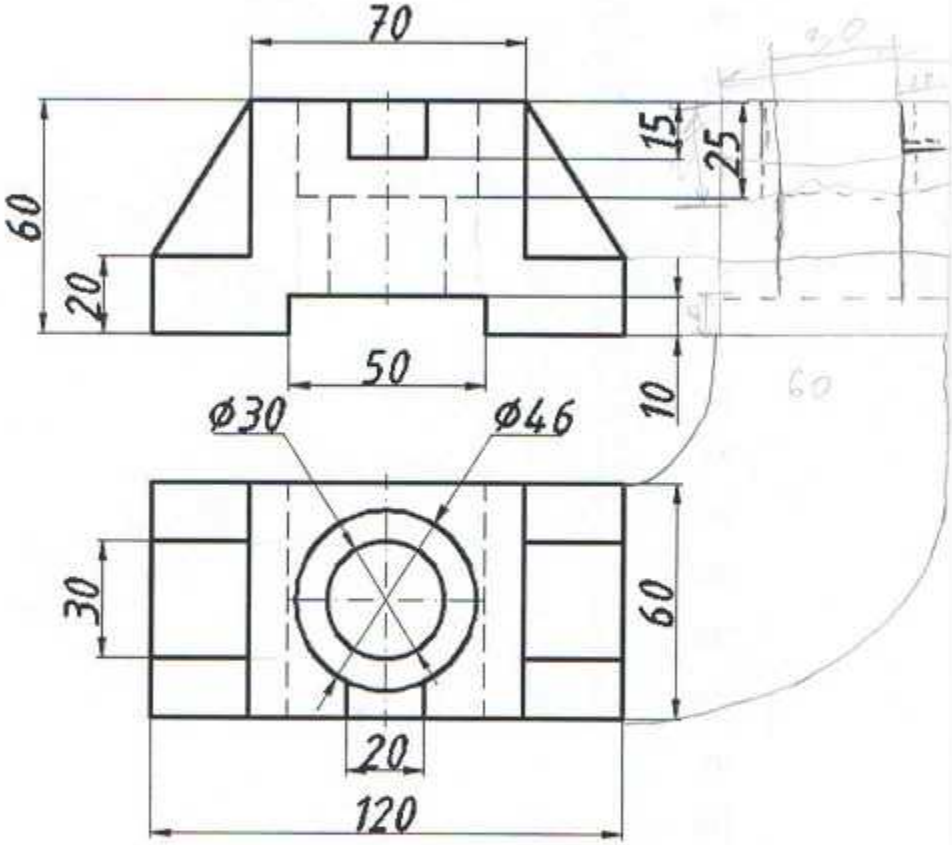

По двум заданным видам постройте третий вид детали. Выполните необходимые разрезы в соответствии с ГОСТ 2.305-2008. Нанесите размеры в соответствии с ГОСТ 2.307-2011. Выполните аксонометрическое изображение детали с вырезом 1/4 части детали.

2.

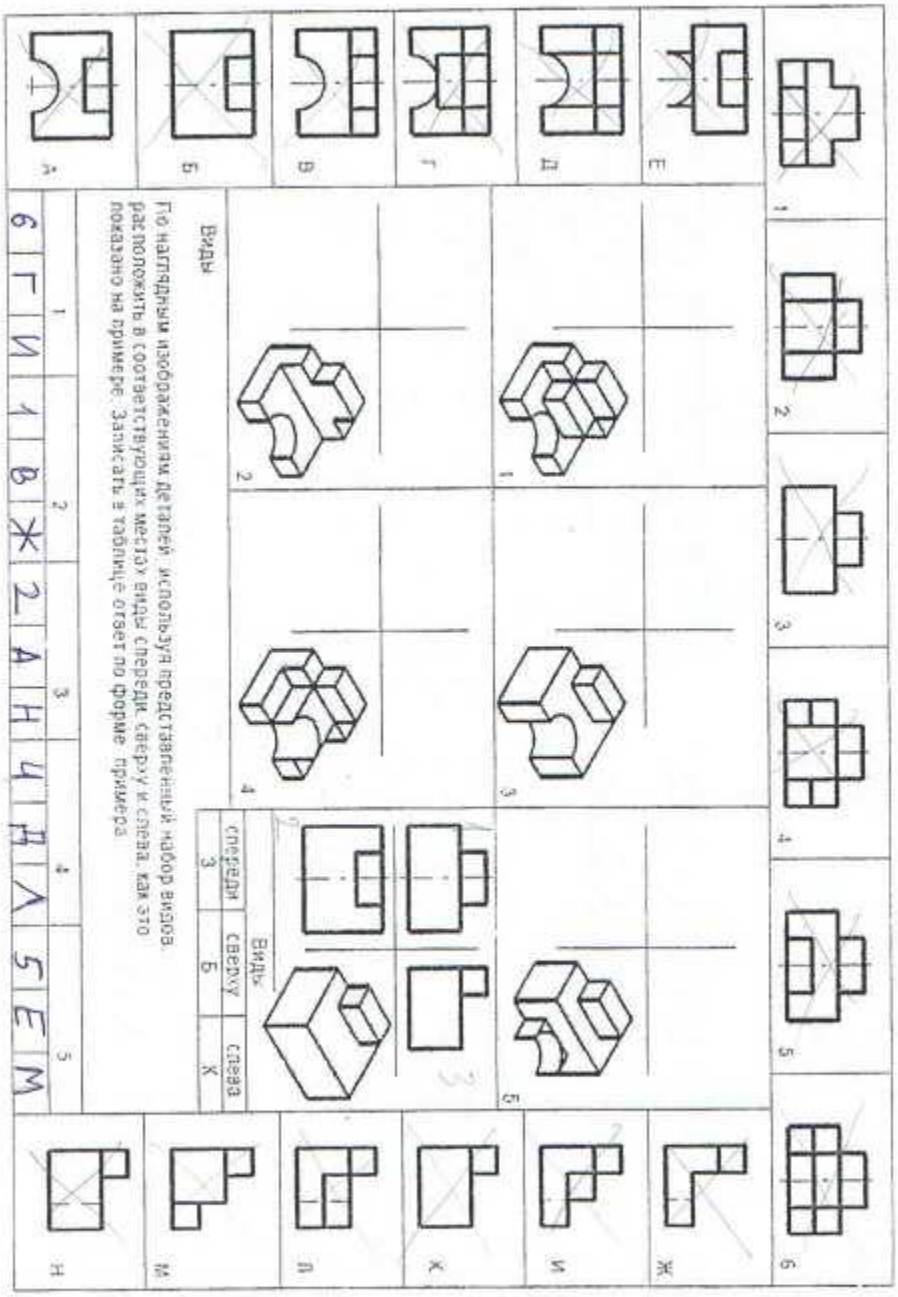

По наглядным изображениям деталей, используя представленный набор видов, расположить в соответствующих местах виды спереди, сверху и слева, как показано на примере.

3.

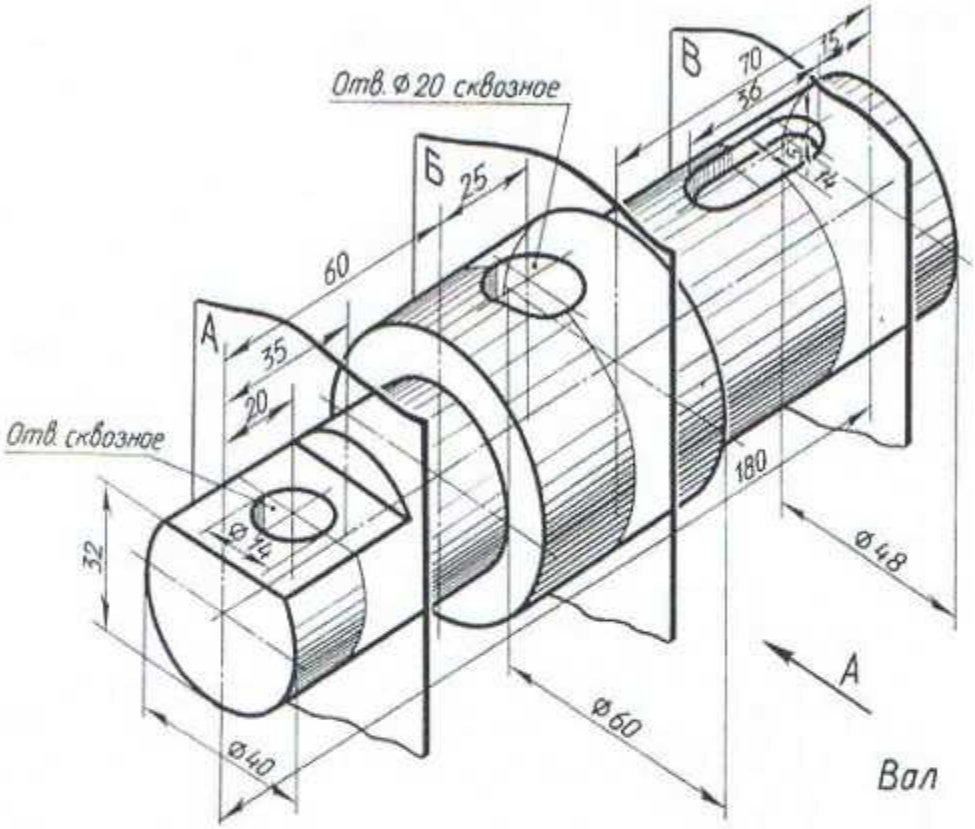

По наглядному изображению детали (вал) построить главный вид детали и указанные сечения. Нанести на чертеж размеры в соответствии с ГОСТ 2.307-2011.

4.

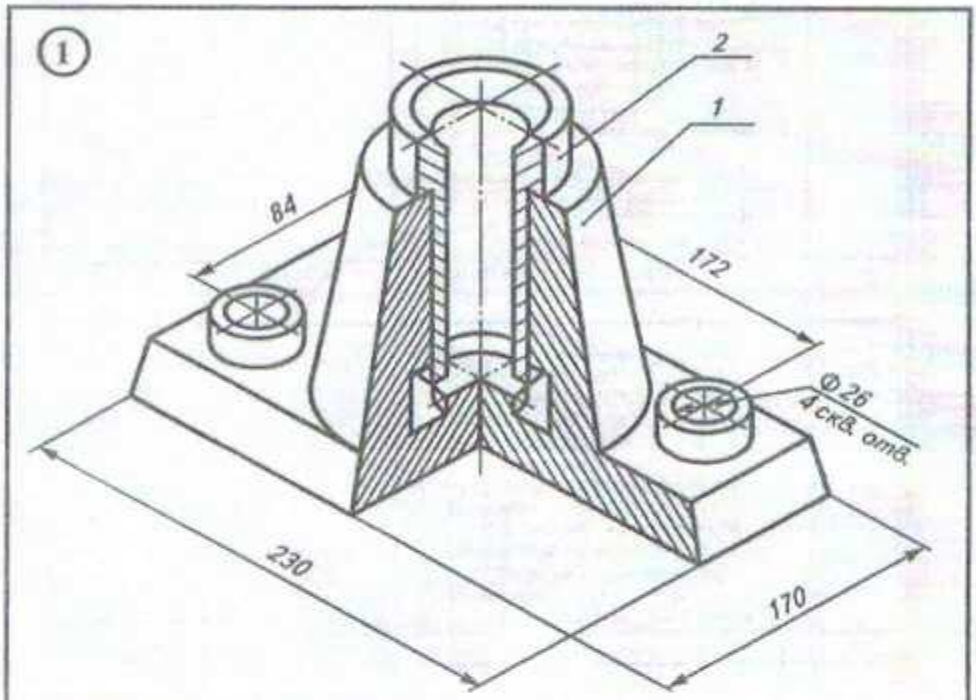

Вычертить эскизы деталей, входящих в представленную на чертеже сборочную единицу. Размеры не указывать.

Высота подпятника — 150 мм.

Поз.	Наименование	Кол.	Материал	Примеч.
1	Корпус	1	Чугун	
2	Вкладыш	1	Чугун	

Чертил			Подпятник
Проверил			
Школа , кл.			1:2

1.

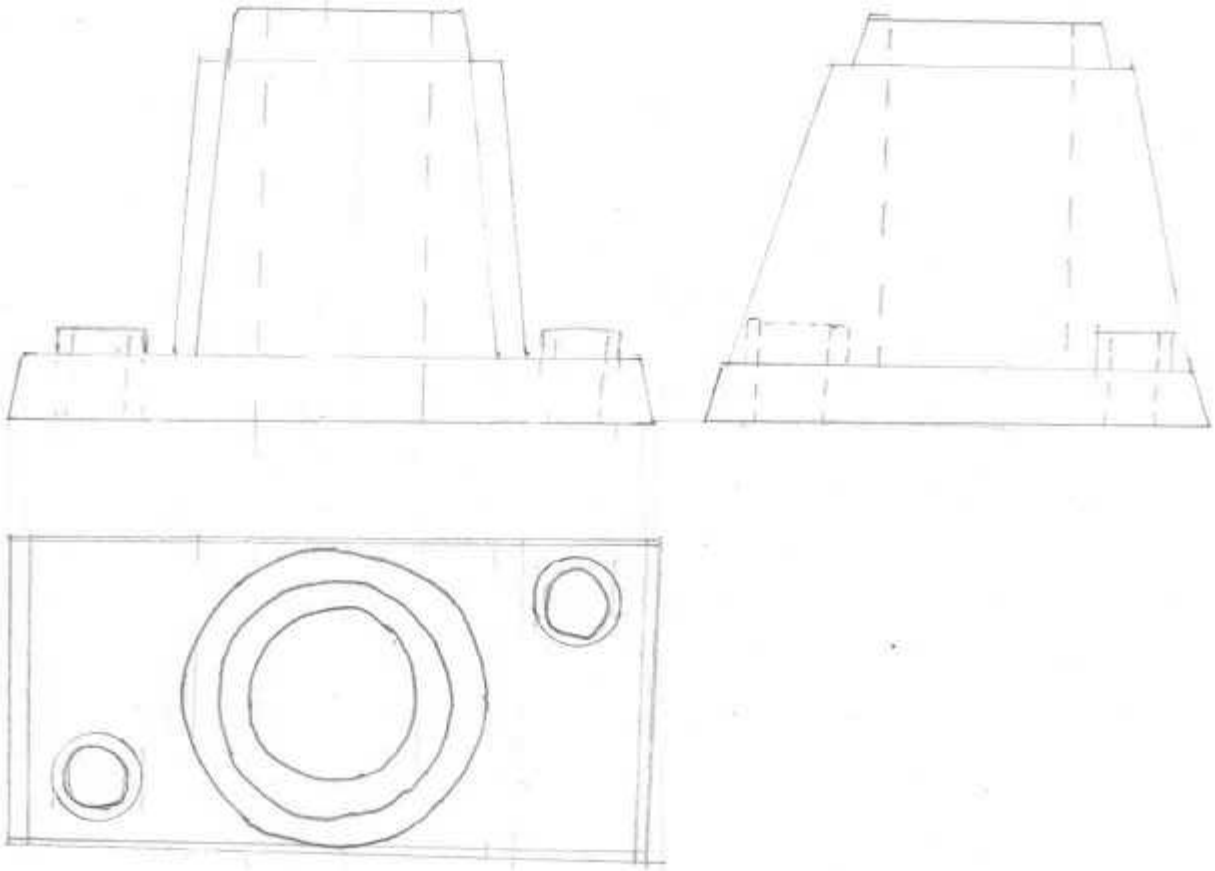

Чертил	Поляков Павел		24
Проверил			
Школа 230 10 А			1:2

2.

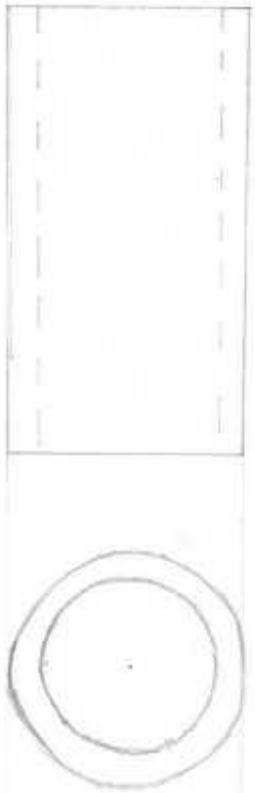

Чертил	Павлов Павел		24
Проверил			
Школа №30 10А			1:2

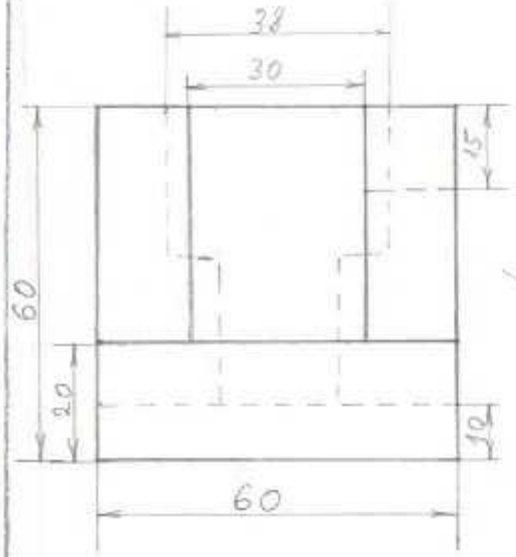

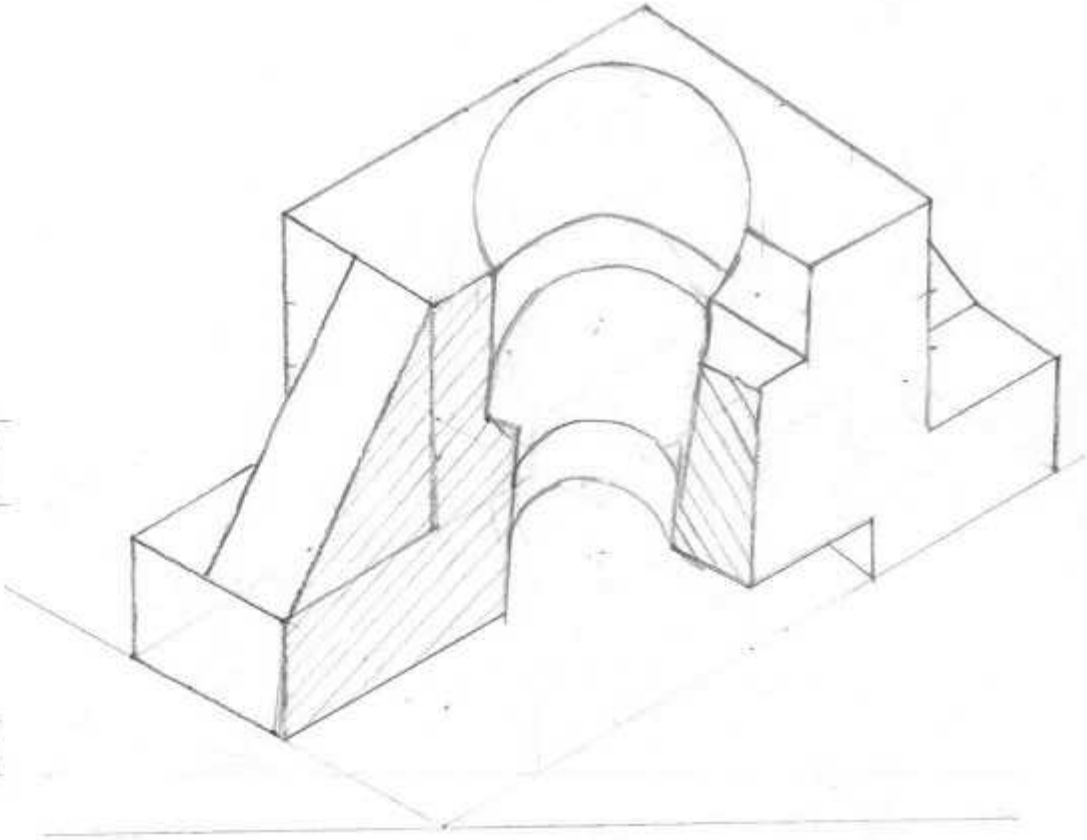

Чертил	Павлов Павел	21
Проверил		
Школа 430, кл 10А		1:1

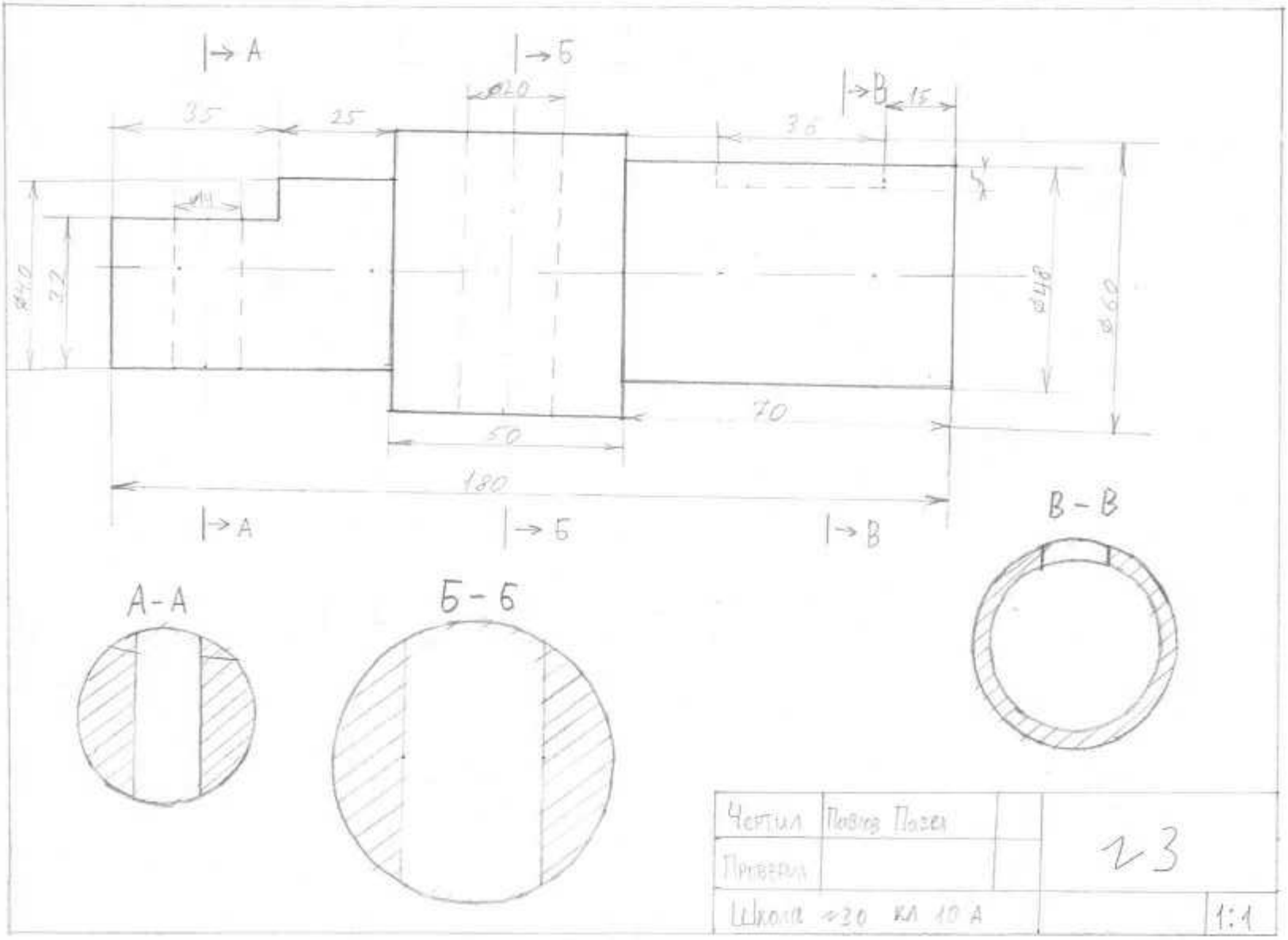
А
Б
В
35
25
Ø20
30
15
11
Ø40
22
Ø48
Ø60
70
50
180
А-А
Б-Б
В-В
Чертил
Проверил
Школа №30 КЛ 10 А
23
1:1