Ф-ра -1012

Шифр_____

ТЕОРЕТИКО-МЕТОДИЧЕСКОЕ ЗАДАНИЕ
Муниципальный этап

Фамилия_____Имя_____Отчество_____
Город/село_____
Школа_____Класс_____

БЛАНК ОТВЕТОВ

Шифр_____

Контрольные вопросы по инструкции к тесту:

1	а	б	в	г
2	а	б	в	г

А) Задания в закрытой форме

№ вопроса	Варианты ответов					№ вопроса	Варианты ответов				
1	а	б	в	г	1	11	а	б	в	г	—
2	а	б	в	г	1	12	а	б	в	г	1
3	а	б	в	г	—	13	а	б	в	г	—
4	а	б	в	г	—	14	а	б	в	г	0,5
5	а	б	в	г	—	15	а	б	в	г	—
6	а	б	в	г	—	16	а	б	в	г	—
7	а	б	в	г	0,25	17	а	б	в	г	1
8	а	б	в	г	—	18	а	б	в	г	—
9	а	б	в	г	—	19	а	б	в	г	1
10	а	б	в	г	—	20	а	б	в	г	—

Б) Задания в открытой форме

21 БЛОК —
22 ОСНОВА —
23 Юношеский —
24 _____ —

В) Задания «на соответствие»

25

1	2	3	4
Г	В	А	Б
—	—	1	1

Г) Задания процессуального или алгоритмического типа

26 УН | МГ | ИВ | ~~ИК~~ К

Д) Задания, связанные с перечислением

27. _____

7,75

Е) Задания с графическими изображениями двигательных действий

28. Определите по пиктограммам, изображенные положения.

1	2	3	4
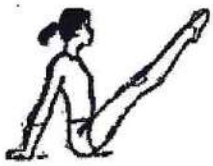	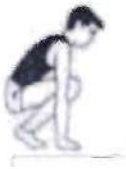	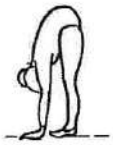	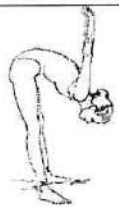
5	**6**	**7**	**8**
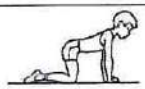	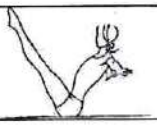	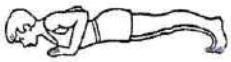	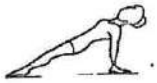

Ж) Задание-кроссворд

29.

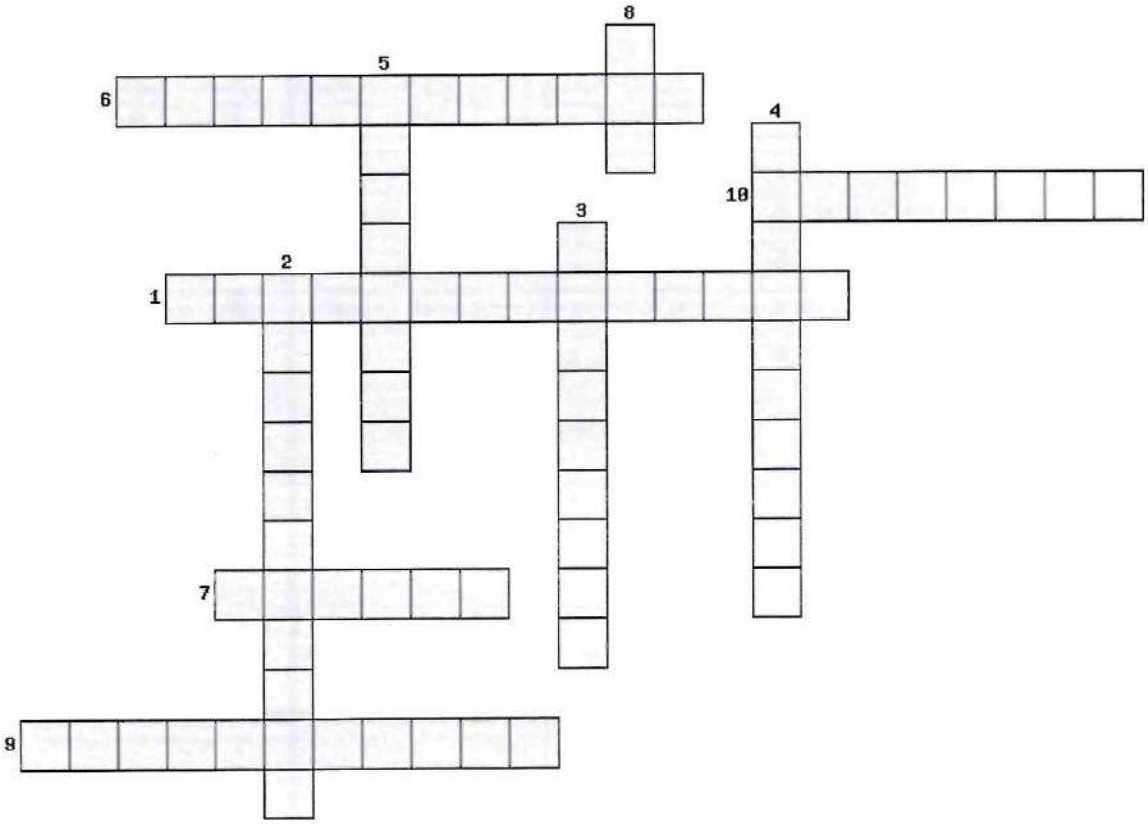

З) Задание-задача

30. Решение:

Ответ

Оценка (слагаемые и сумма)

_____

Подписи членов жюри